Лабораторная работа 9
«ПОПУЛЯЦИЯ САМООПЫЛИТЕЛЕЙ И ЕЁ ГЕНЕТИЧЕСКАЯ СТРУКТУРА»

Цель:_____
_____
_____
_____

Материалы и оборудование:_____
_____
_____
_____

Задание 1. Дайте определения следующим терминам:

*Популяция*_____
_____
_____
_____

*Биологический вид*_____
_____
_____
_____

*Апомиксис*_____
_____
_____
_____

*Географическая популяция*_____
_____
_____

*Экологическая популяция*_____
_____
_____

*Локальная популяция*_____
_____
_____

*Генофонд*_____
_____
_____

Задание 2. Ответьте на поставленные вопросы.

*На какие группы делятся популяции в зависимости от степени их изолированности?*___
_____
_____
_____

*По каким формулам определяется генетическая структура популяций самоопылителей для гомо-и гетерозигот ?*_____
_____
_____
_____
_____

Задание 3. Рассмотрите примеры решения задач и решите задачи по данной теме:

Задача №

Дано:

Вывод:_____
_____